Sternenhimmel (Schätzen)

Schätze, in welchem Feld mehr Sterne zu sehen sind.
Kreuze an.

☐ 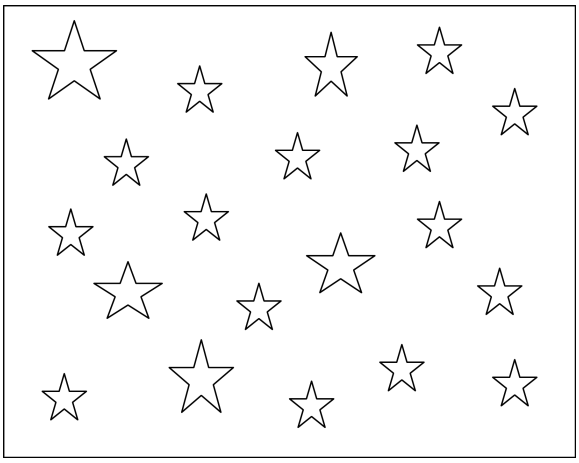

☐ 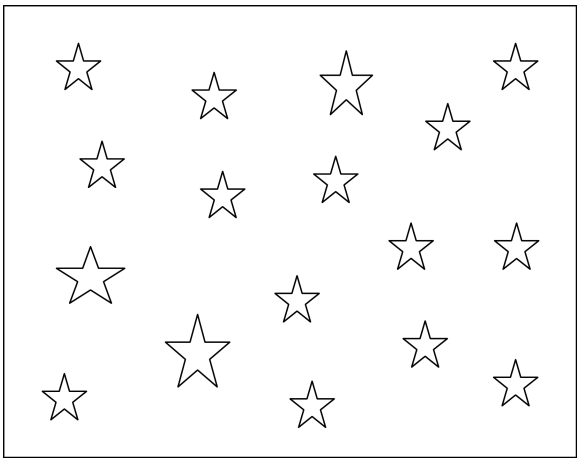

Kontrolliere dein Ergebnis durch Nachzählen.

_____ _____

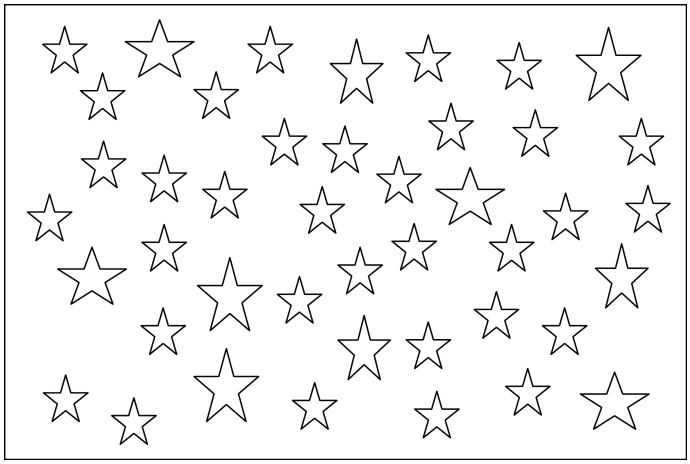

Schätze die Anzahl der Sterne. Kontrolliere das Ergebnis durch Nachzählen.

geschätzt: _____

gezählt: _____

Zeichne auf ein Blatt ein 10 cm × 10 cm großes Quadrat. Male so viele Sterne wie möglich hinein.

Lass deinen Partner die Anzahl der Sterne schätzen.

© Persen Verlag

Subtraktion II

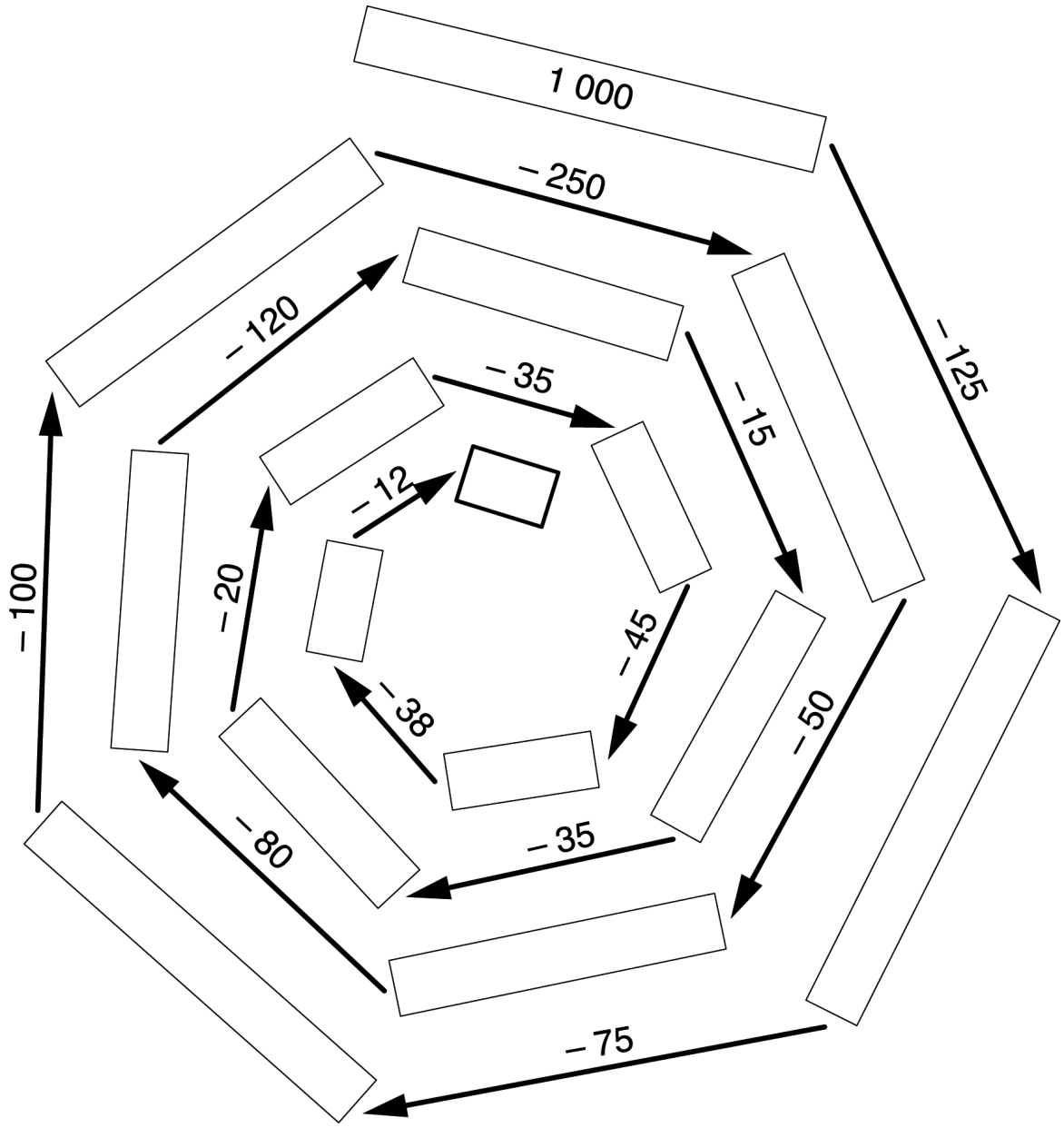

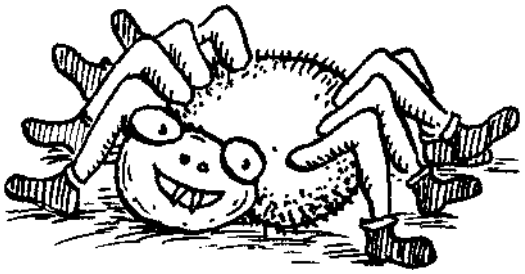

Löse die Aufgaben in Pfeilrichtung nacheinander.

Brigitte Penzenstadler: Mathetraining – Ergänzungsband für den inklusiven Unterricht – Band 1
© Persen Verlag

Winkelarten erkennen

Ordne die Winkel der entsprechenden Winkelart zu.

①
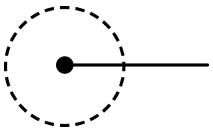

②
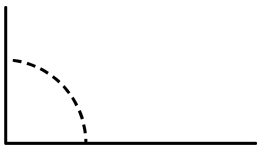

③
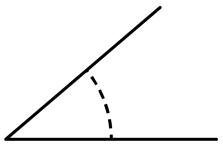

④
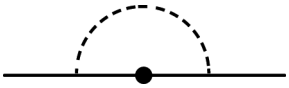

⑤
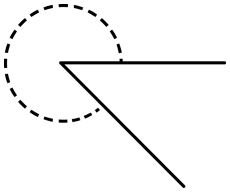

⑥
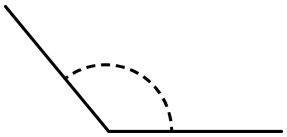

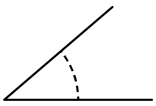 spitzer Winkel	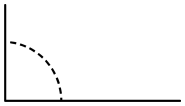 rechter Winkel	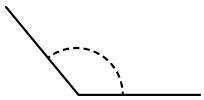 stumpfer Winkel	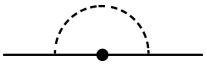 gestreckter Winkel	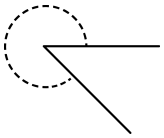 überstumpfer Winkel	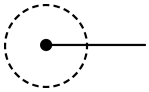 Vollwinkel
_____	_____	_____	_____	_____	_____

Zeichne mit Geodreieck und Bleistift auf ein Blatt je zwei verschiedene

- **spitze Winkel**
- **stumpfe Winkel**
- **überstumpfe Winkel**

© Persen Verlag